




どんな立体ができるでしょうか。

6つの正方形があります。どんな立体ができるかな？




このようにならべると・・・






こんな形ができあがるね。




正方形の面に同じ立体をかさねていきます。



このような立体になります。




もっとかさねると・・・






さらにかさねていくと・・・




こんな形ができあがるね。



1 2本の辺を組み合わせると



このようにつなげていくと・・・



こんな形ができあがるね。

